MASSE	Séquence 2	Séance 1
CP	TRACE ÉCRITE	

	Quel est l'objet le plus lourd ? On ne peut pas poser les deux objets en même temps sur la balance. On peut utiliser des graines.
	La balle est plus lourde que le tube de colle.